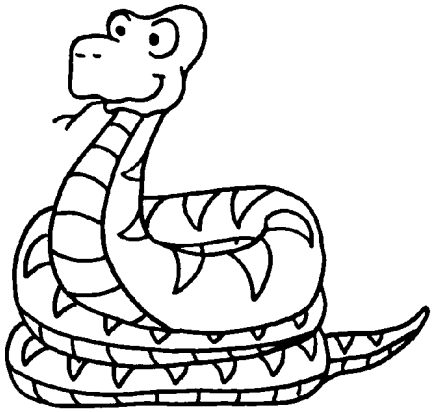

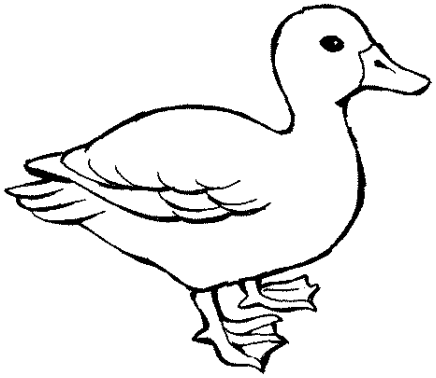

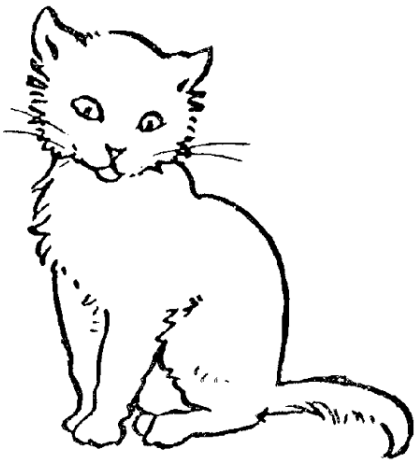

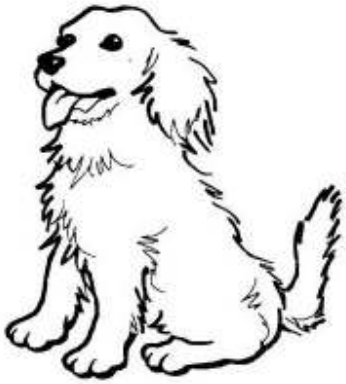

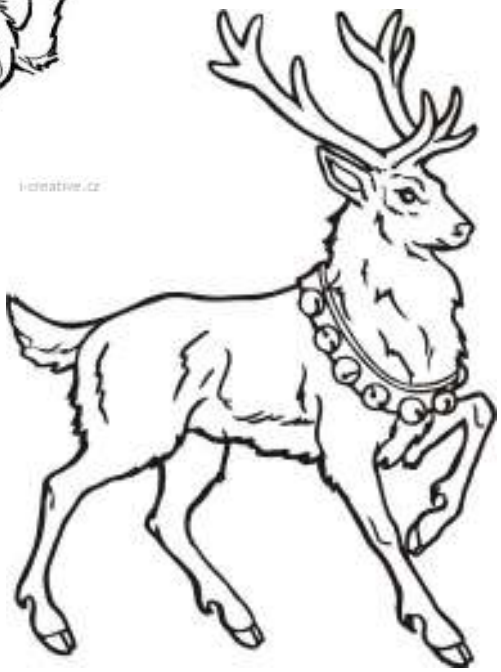

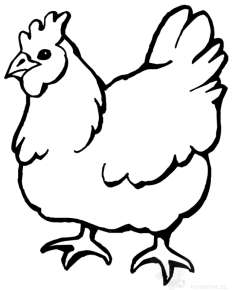

Která zvířátka se v době bronzové používala jako domácí?
Zakroužkuj je, a pak vybarvi. Pak seřaď zvířátka podle skutečné velikosti od nejmenšího po největší, očísluj je. Nejmenší bude mít 1 a největší 6.

© FORTIQ 2014.

ŘEŠENÍ: V době bronzové se domestikovaly kachny, slepice, kočky a v severní Evropě později i sobi. Pozn. velikosti zvířátek mohou mít různá řešení. Psi, kočky a hadi mohou mít různou velikost, nicméně nejmenší by měla být slepice či kachna a největší sob.

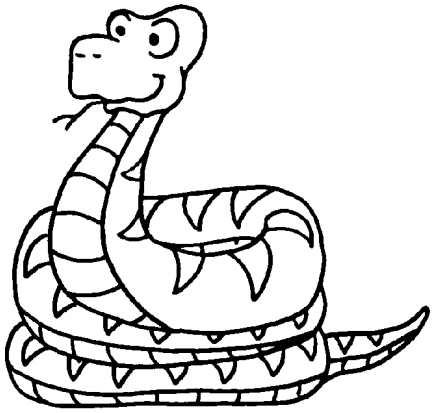

4

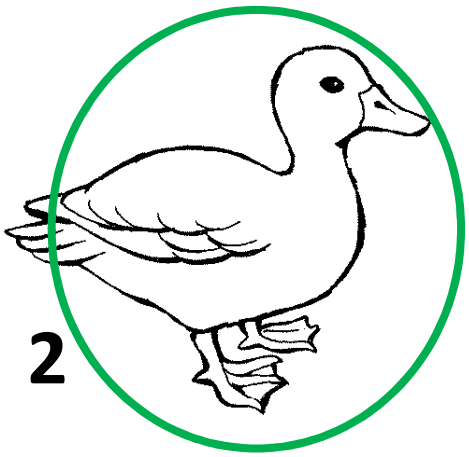

2

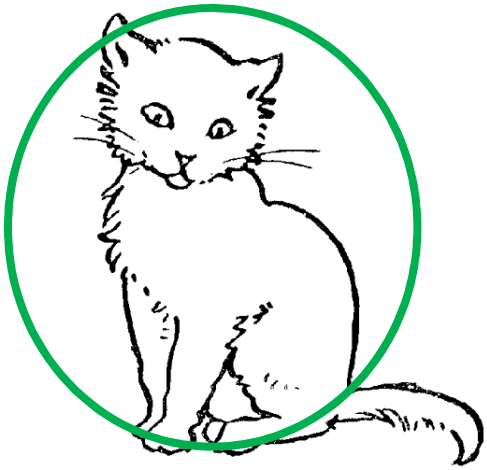

3

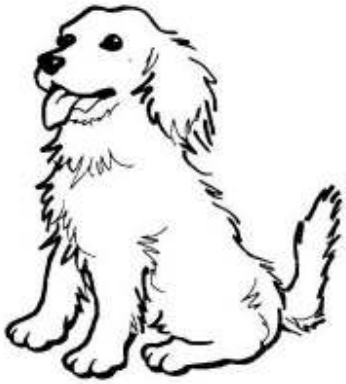

5

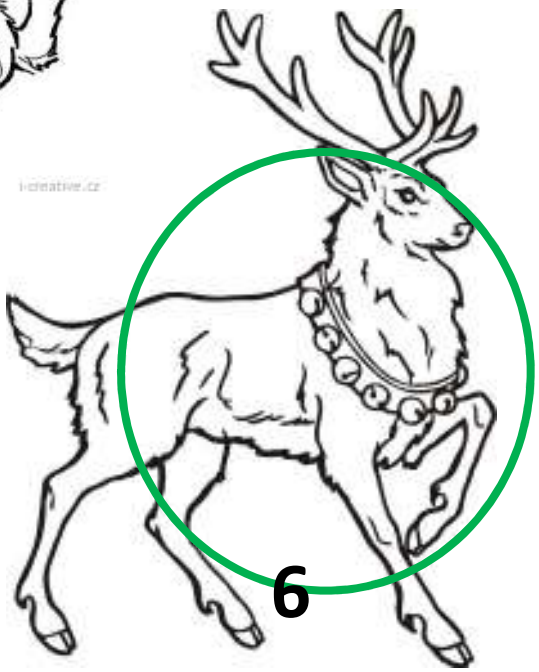

6

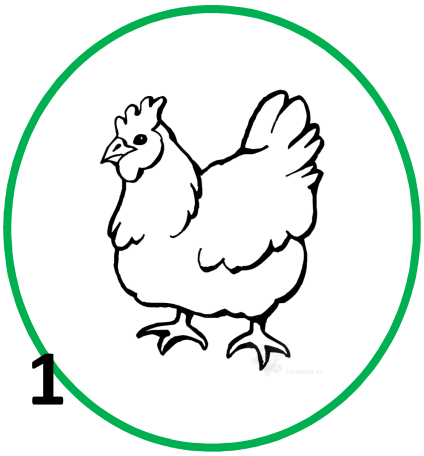

1

© FORTIQ 2014.